Zestaw V

1.

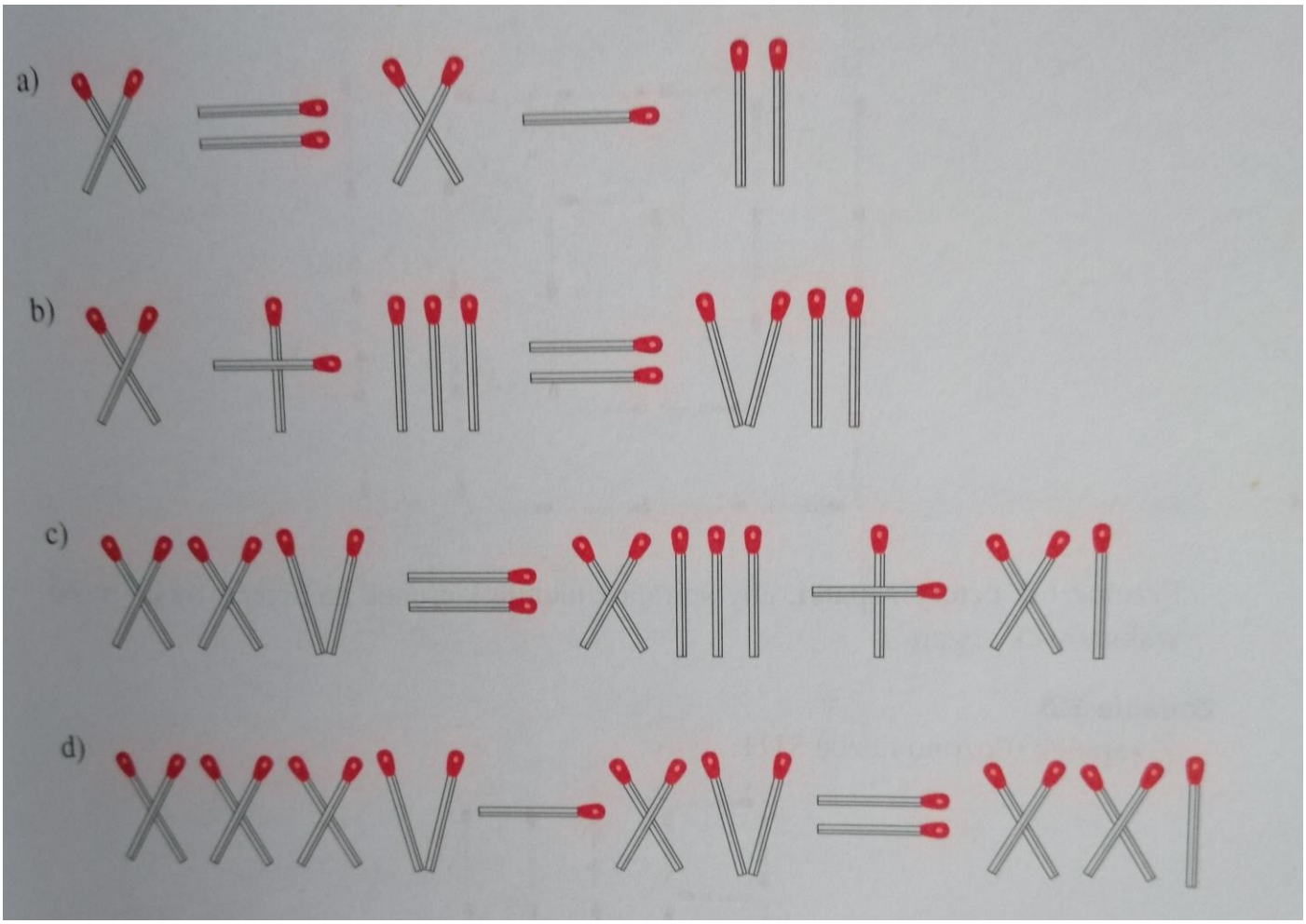

W każdej z poniższych równości fałszywych przełóż dwie zapałki, aby otrzymać równość prawdziwą.

2.

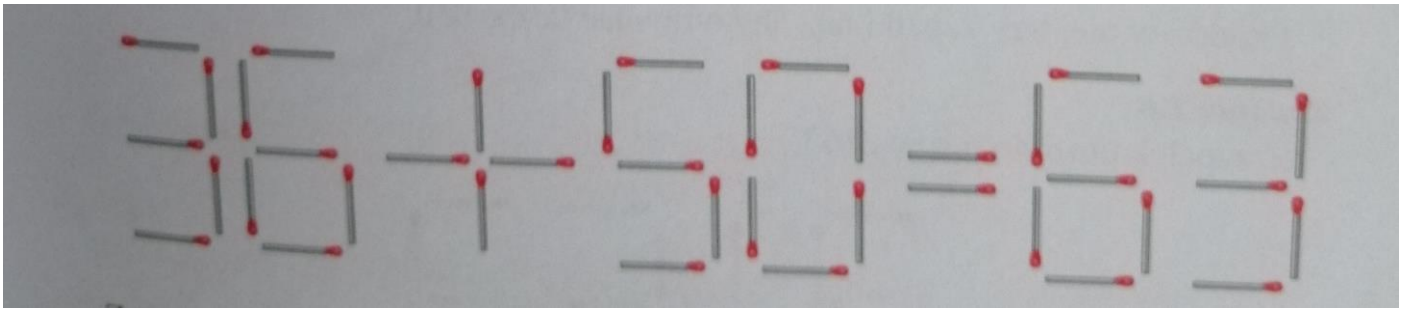

Z zapałek ułożono równość fałszywą.

Zmień położenie jednej zapałki w każdej z występujących tutaj cyfr tak, aby otrzymać równość prawdziwą.

3.

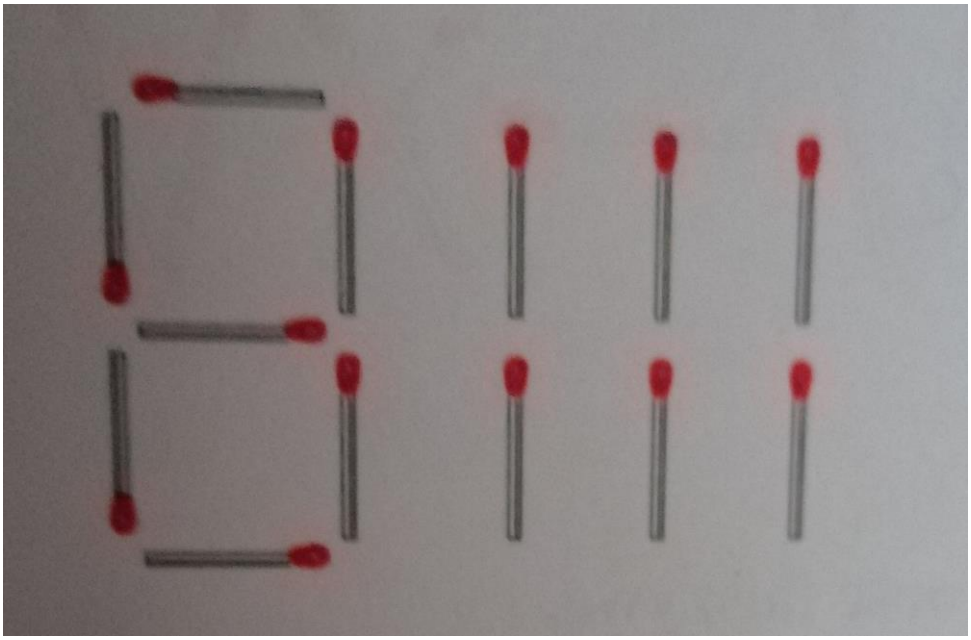

Z zapałek ułożono liczbę 8111

Przełóż w niej trzy zapałki tak, aby otrzymać liczbę 950.

4.

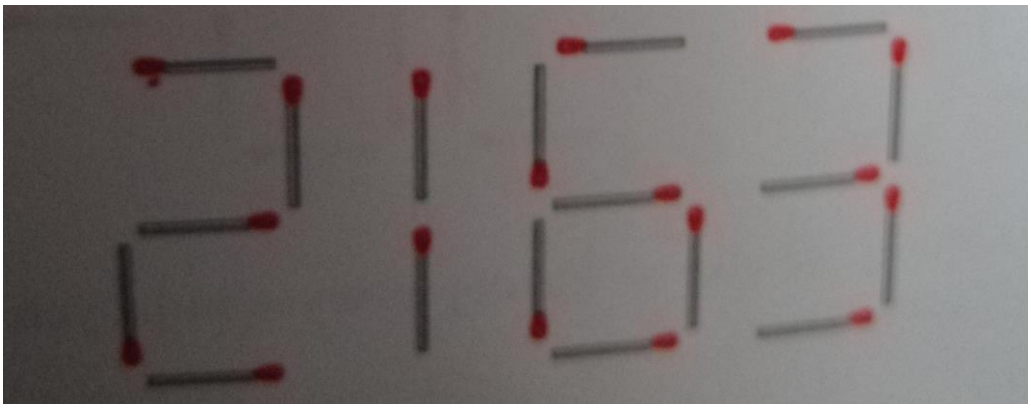

Z zapałek ułożono liczbę 2163.

Przełóż w niej trzy zapałki tak, aby otrzymać liczbę 1995.

5. Jak z trzech zapałek zrobić sześć, nie łamiąc ich.